KOKOŠJA MATEMATIKA

VPIŠI V JAJČKA MANJKAJOČA ŠTEVILA.

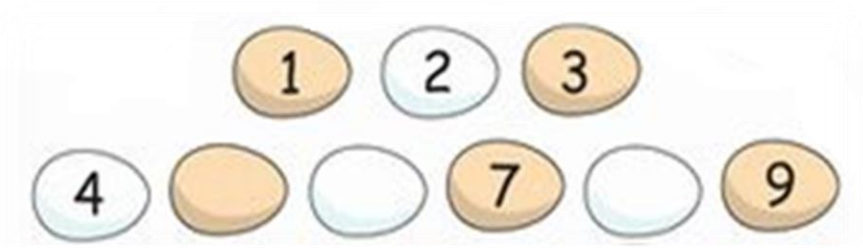

PREŠTEJ, KOLIKO JAJČK JE V ŠKATLICI?

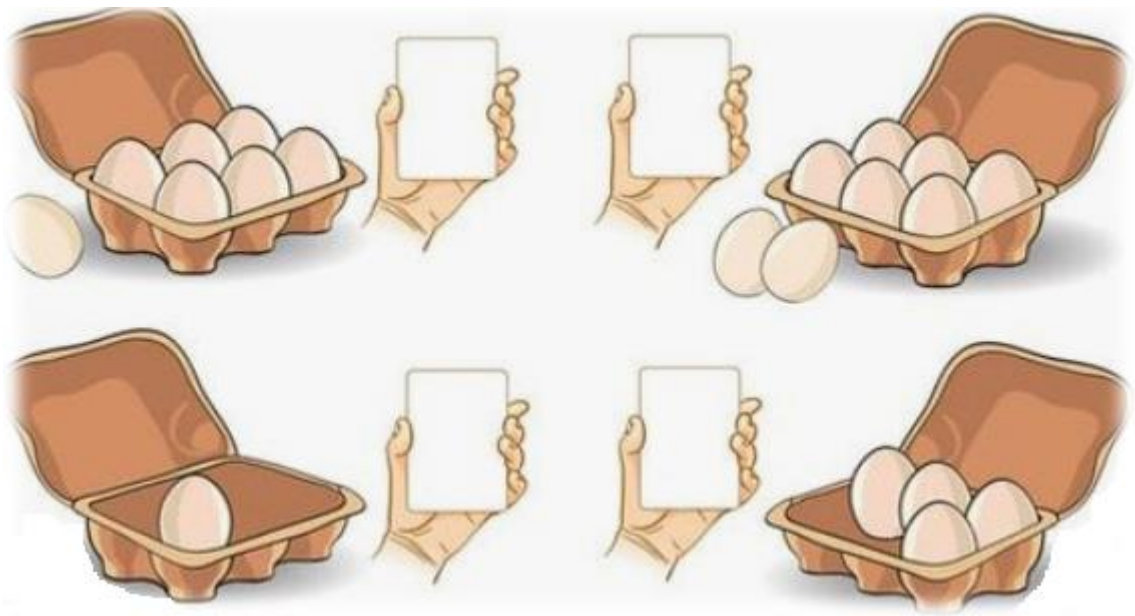

SI PAZLJIVO POSLUŠAL VPRAŠANJE? PREŠTETI SI MORAL SAMO JAJČKA, KI SO V ŠKATLICI.!

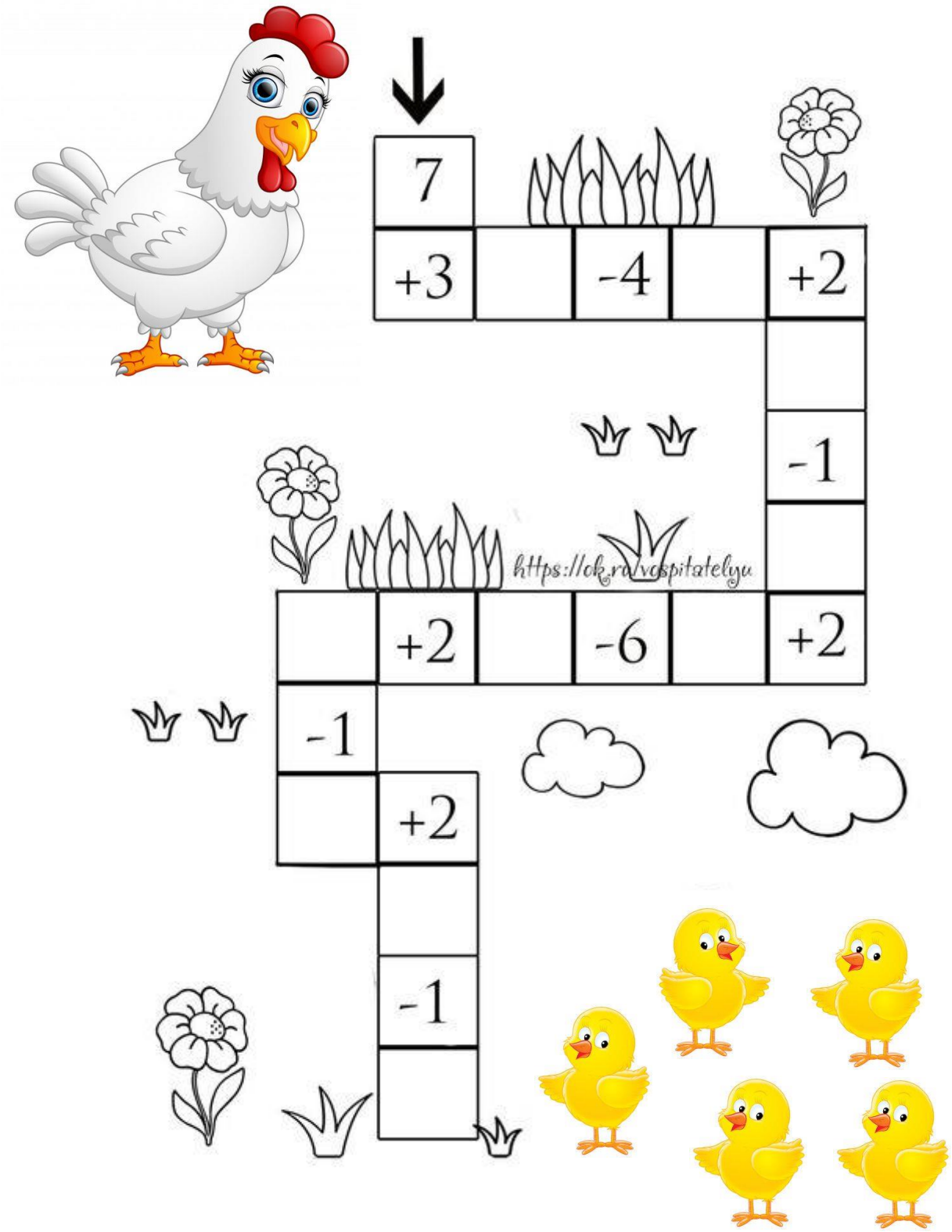

POMAGAJ KOKOŠKI. REŠI RAČUNE IN JO PRIPELJI PO POTKI DO PIŠČANČKOV.

ZADNJI REZULTAT SE MORA UJEMATI S ŠTEVILOM PIŠČANČKOV.