IZDELAJ SVOJ…..

# ŠTEVILSKI TRAK

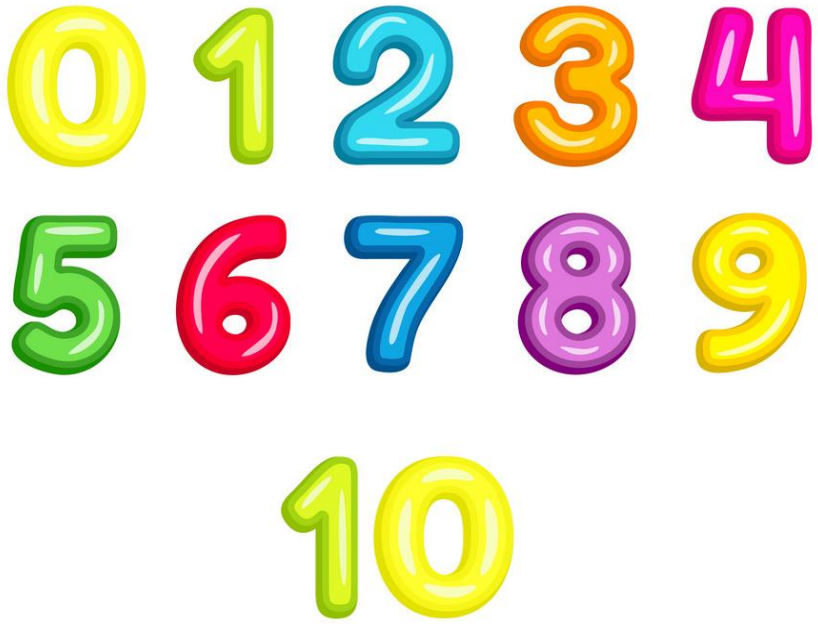

IZBERI DALJŠI PAPIRNATI TRAK. NANJ ZAPIŠI ŠTEVILA OD 0 DO 10.

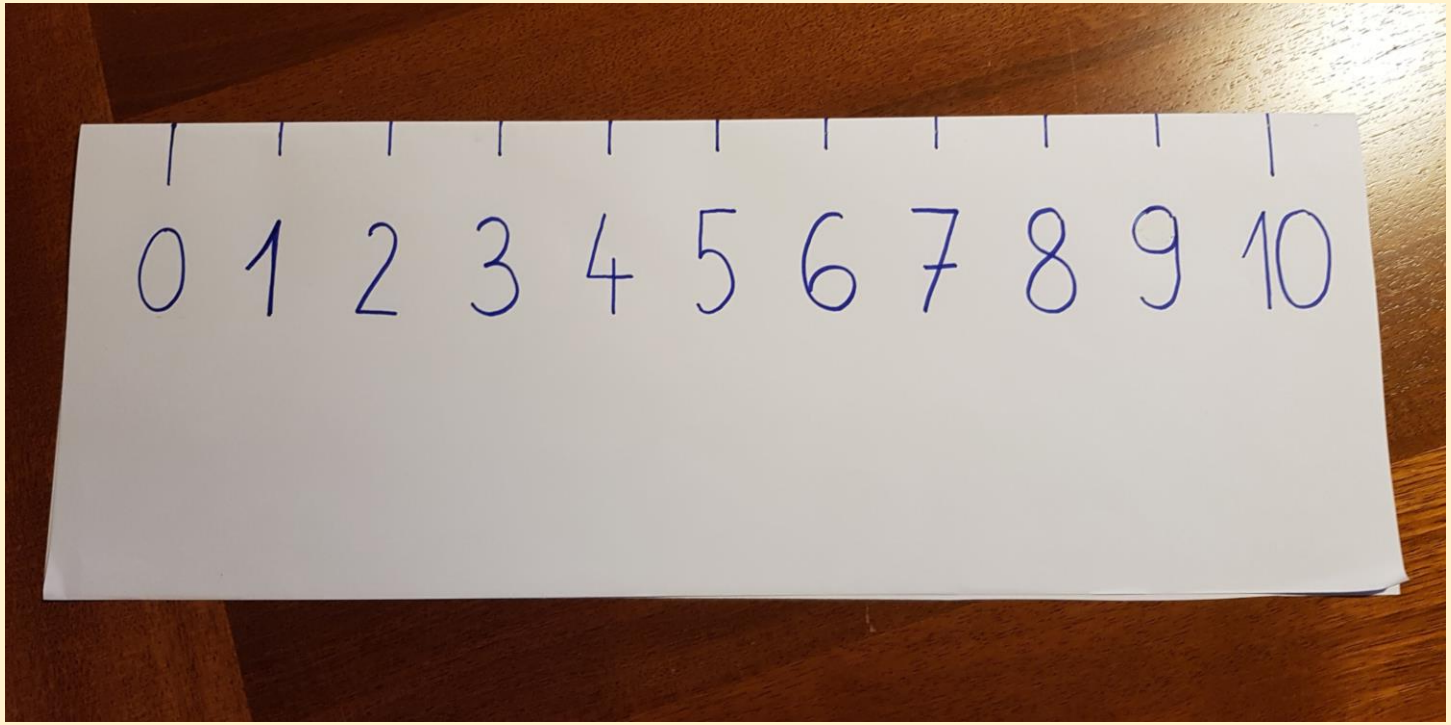

IZDELAJ ŠE OKVIRČEK, ZNAK PLUS IN ZNAK MINUS.

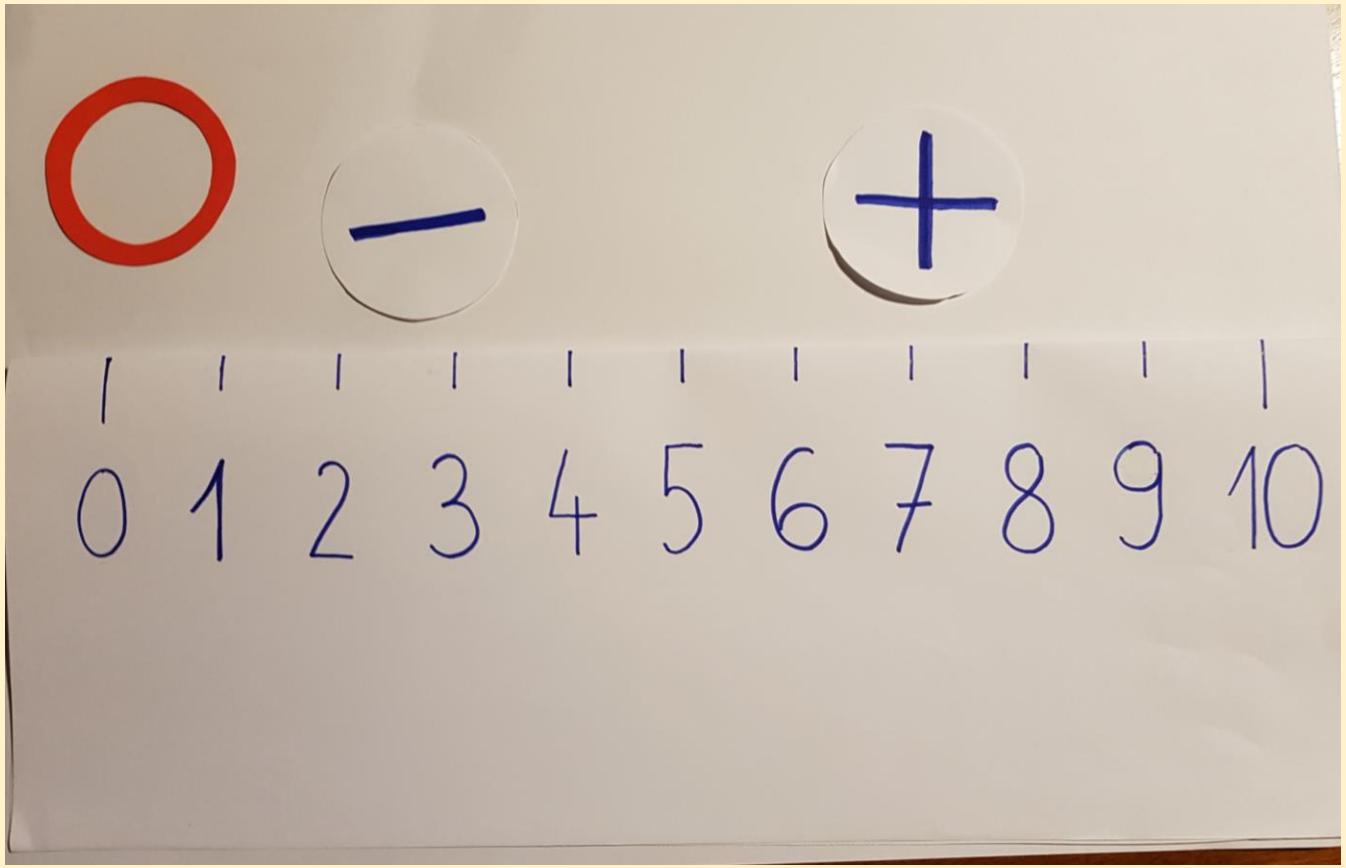

# OZNAČI ŠTEVILKO IN NASTAVI TOLIKO PREDMETOV.

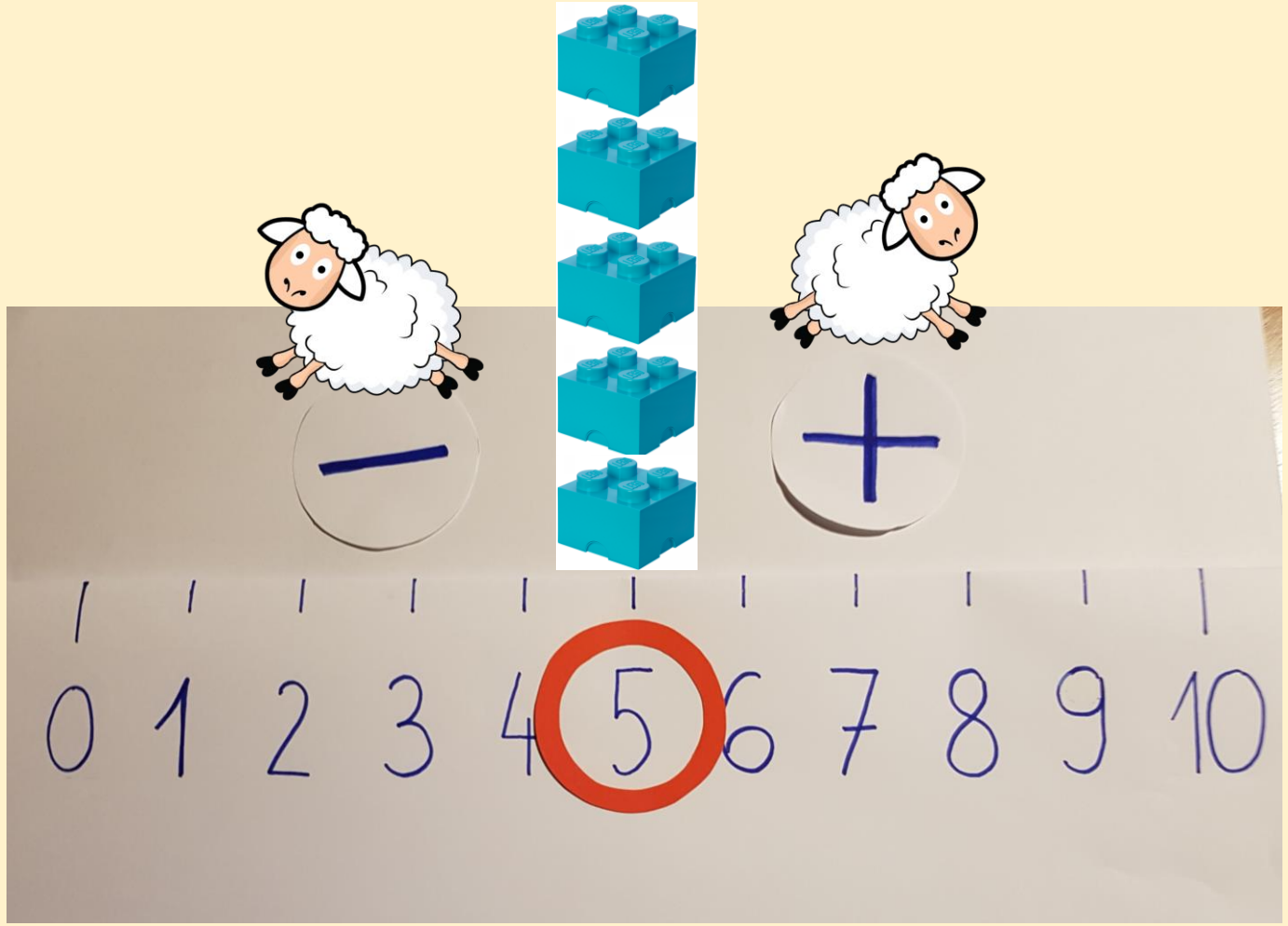

TRAK BOŠ LAHKO UPORABLJAL TUDI KOT POMOČ PRI RAČUNANJU **SEŠTEVANJA**.

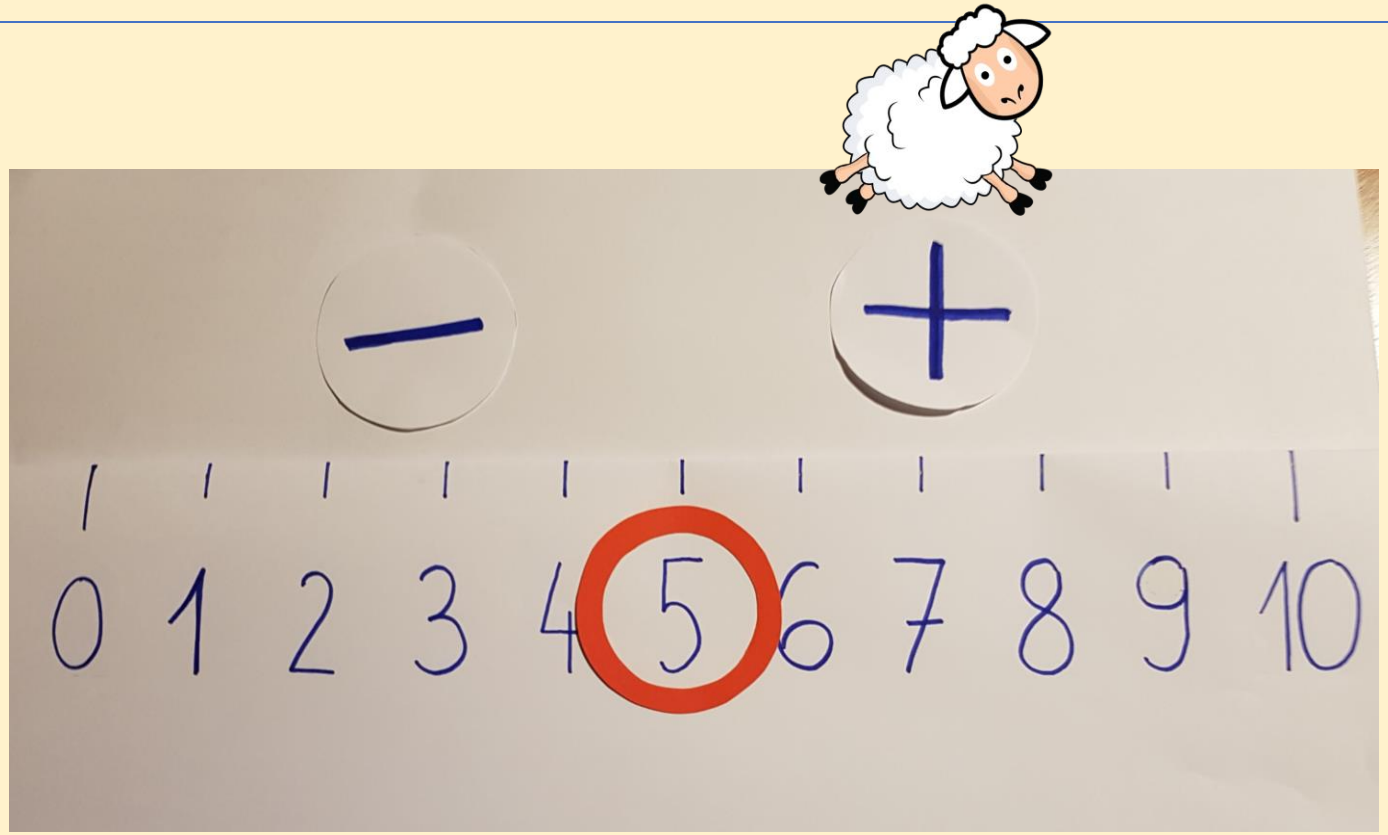


5 + 2 = 7

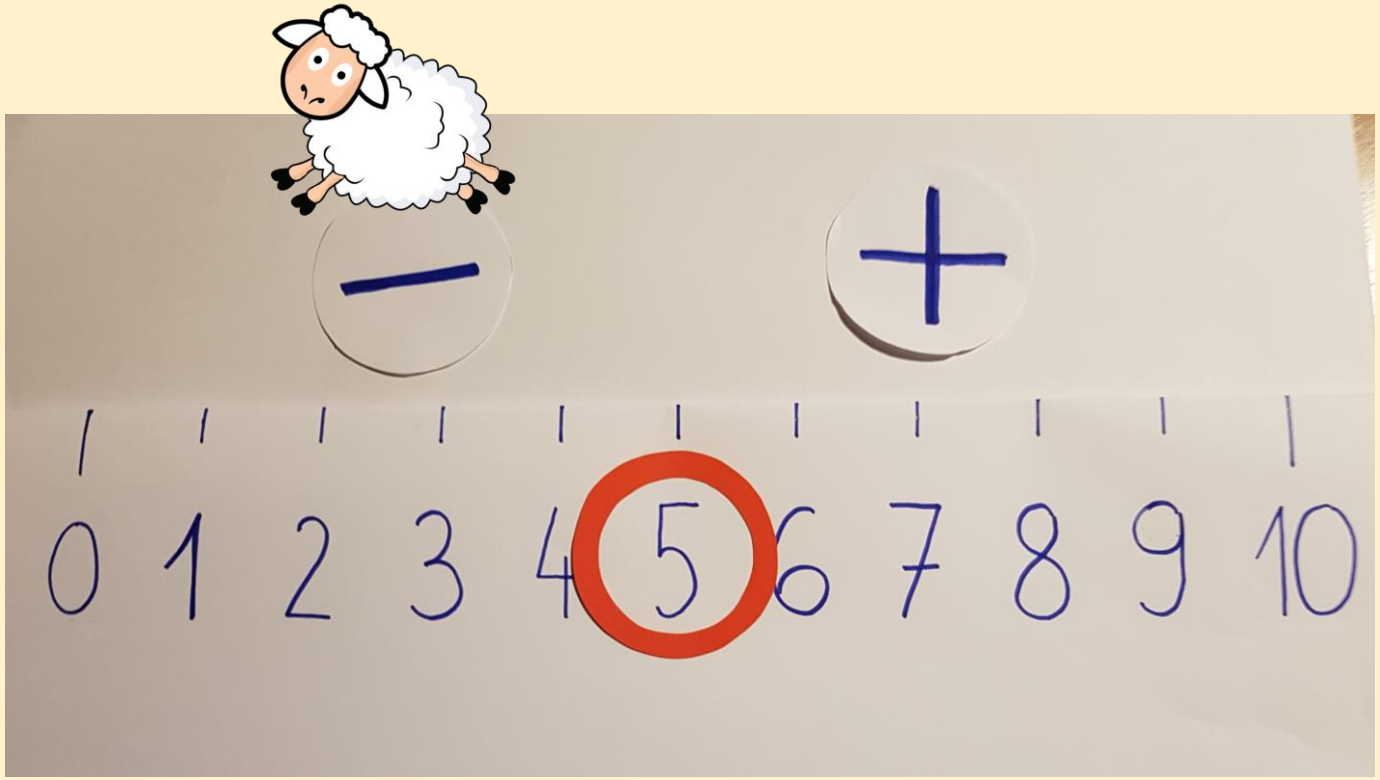

TRAK BOŠ LAHKO UPORABLJAL TUDI KOT POMOČ PRI RAČUNANJU **ODŠTEVANJA**.

5 - 2 = 3